ملاءمةُ الأعداد

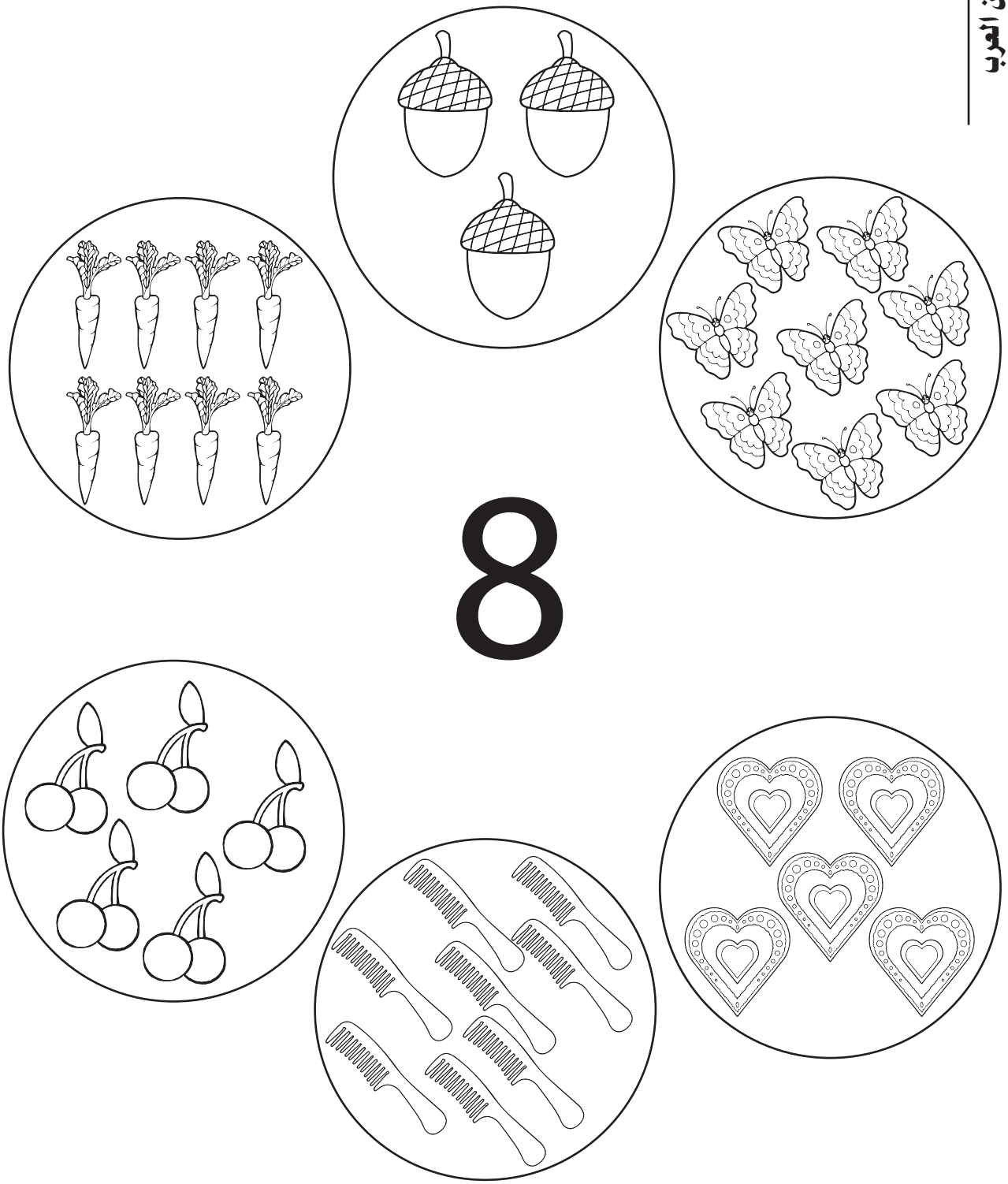

مد خطاً من العدد لكل دائرة تحوي عدداً ملائماً من الأشكال.

لوّن كما تشاء...

حقوق الطبع محفوظة لمعهد الأكاديميون العرب

عملية العدّ

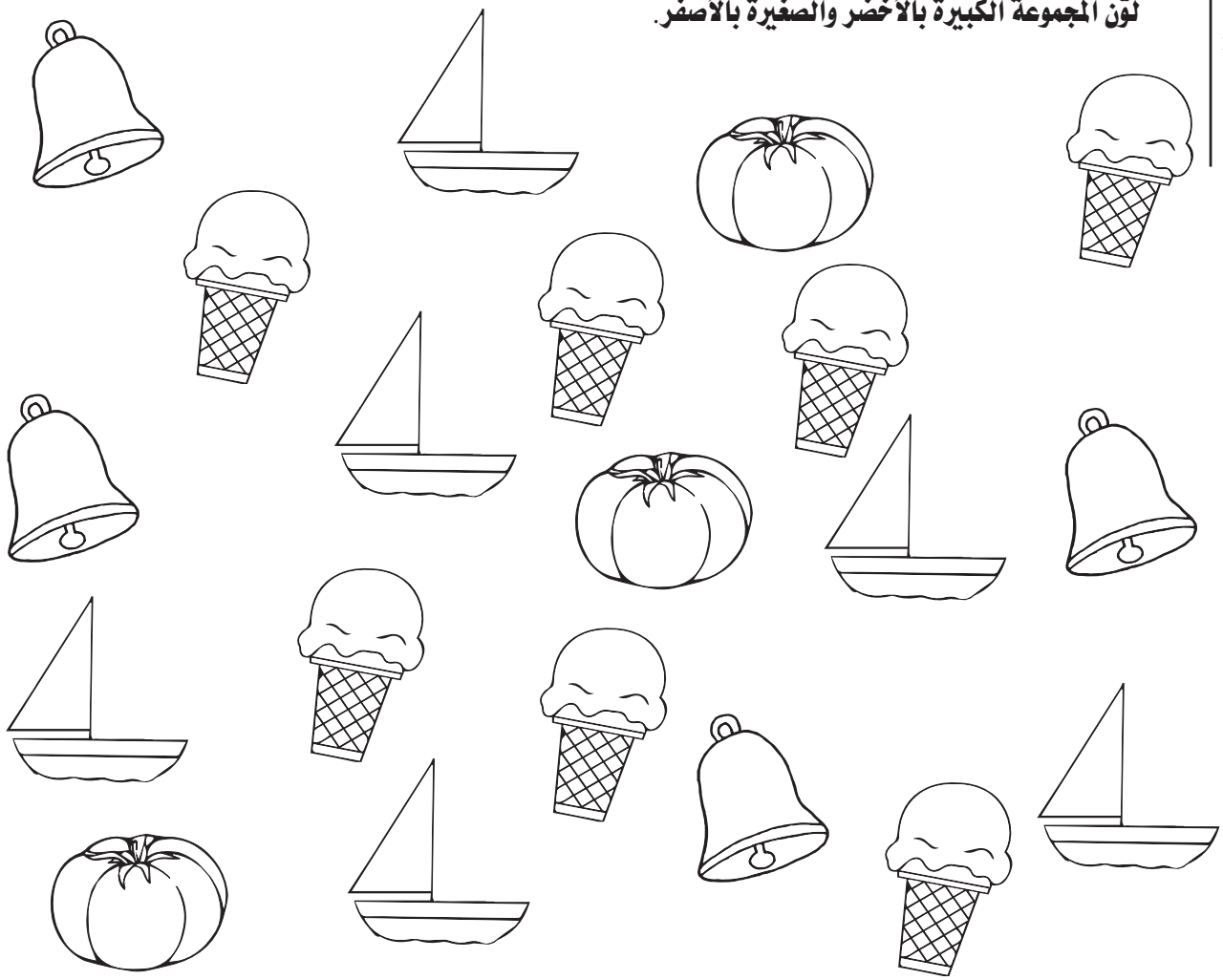

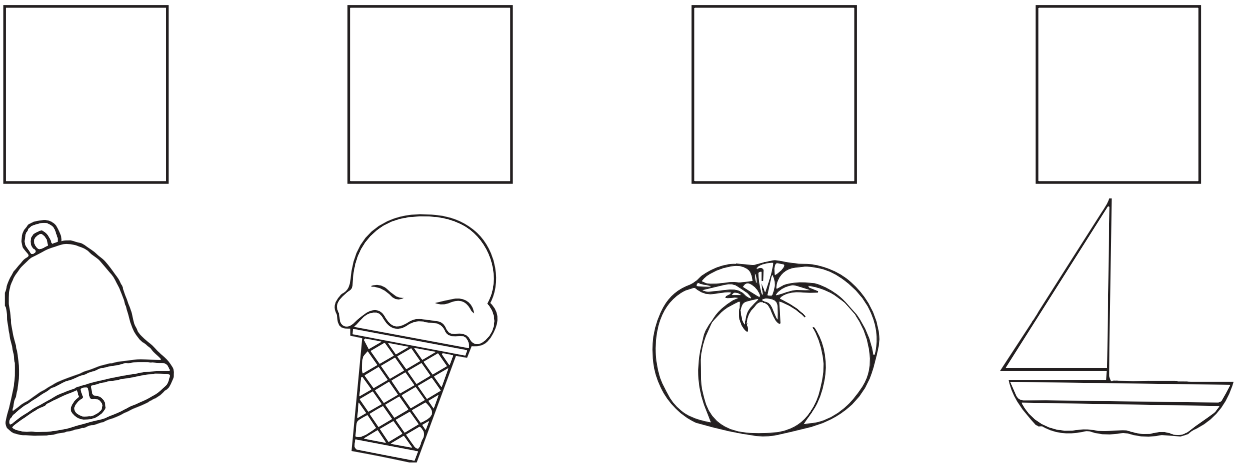

عُدّ العناصر المختلفة في الصور التالية، اكتب العدد في المكان الملائم.

لوّن المجموعة الكبيرة بالأخضر والصغيرة بالأصفر.

لوّن كما تشاء...

حقوق الطبع محفوظة لمعهد الأكاديميون العرب

ما هو الشكل الشاذ؟

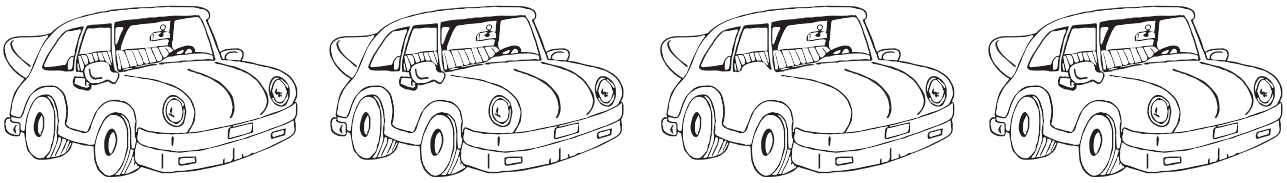

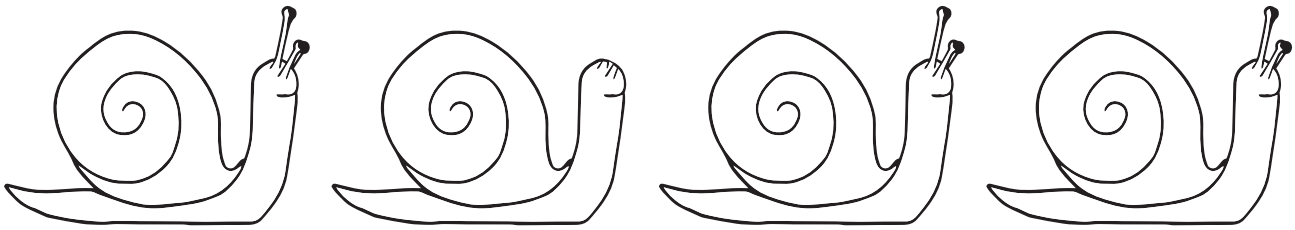

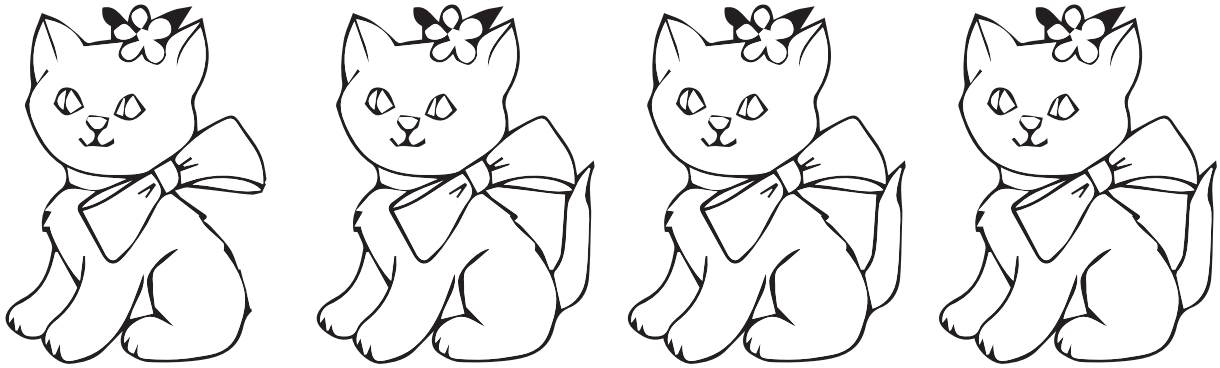

لوّن الشكل الشاذ باللون البني والأشكال الباقية باللون الأزرق.

لوّن كما تشاء...

حقوق الطبع محفوظة لمعهد الأكاديميون العرب

عمليةُ العدّ ـ الأعداد

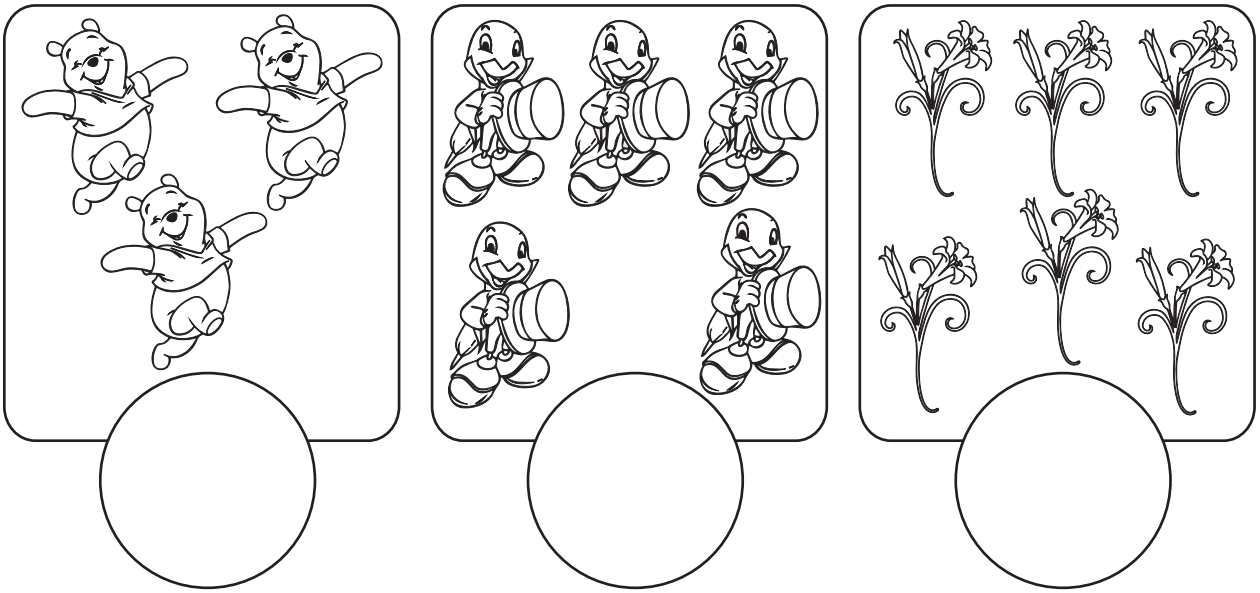

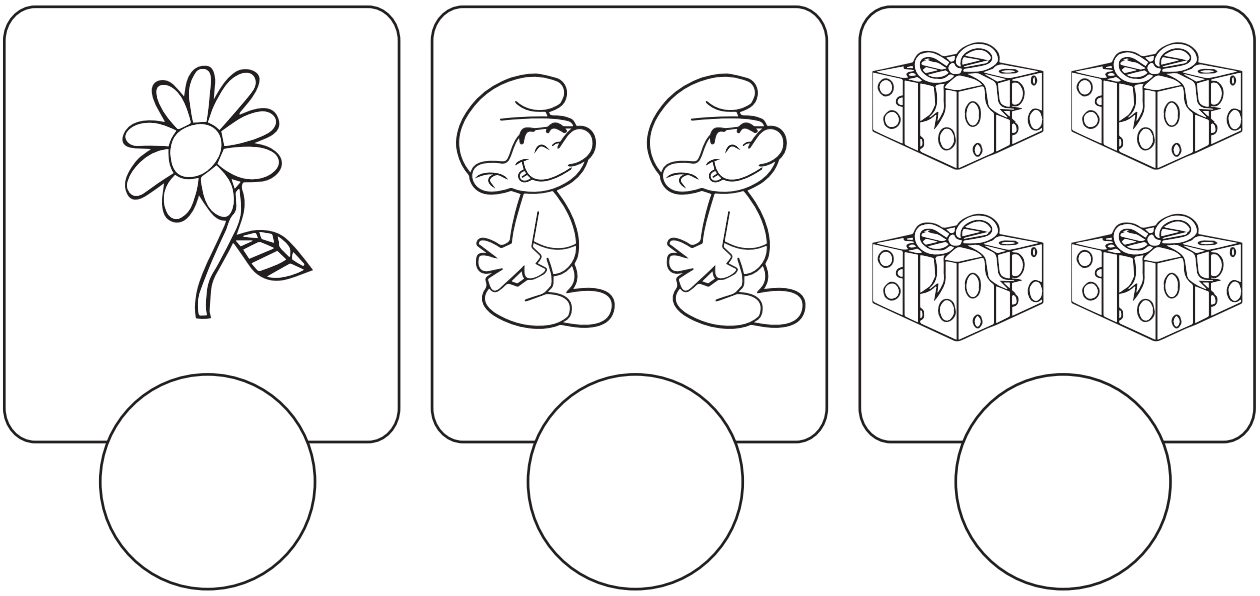

اكتب داخل الدائرة العدد الملائم للعناصر في كل مجموعة.

لوّن المجموعة الكبيرة باللون الأزرق.

لوّن كما تشاء...

حقوق الطبع محفوظة لمعهد الأكاديميون العرب

ملاءمةُ كميات

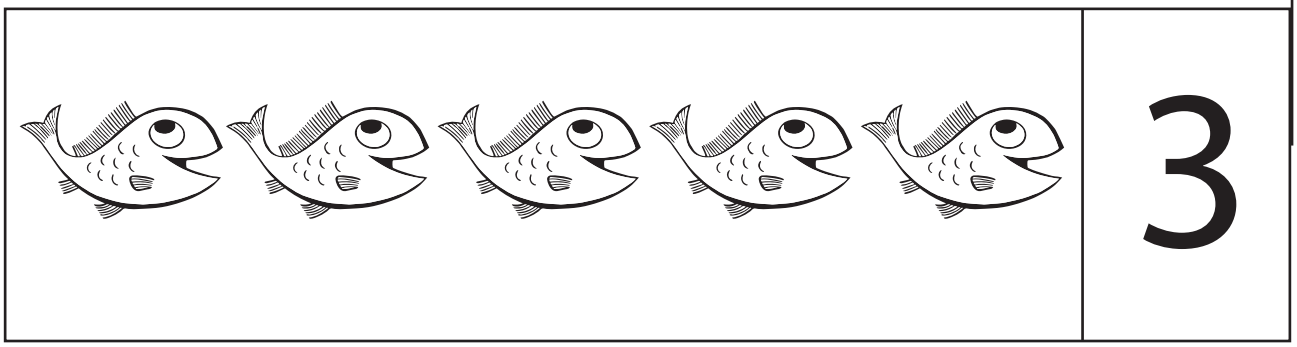

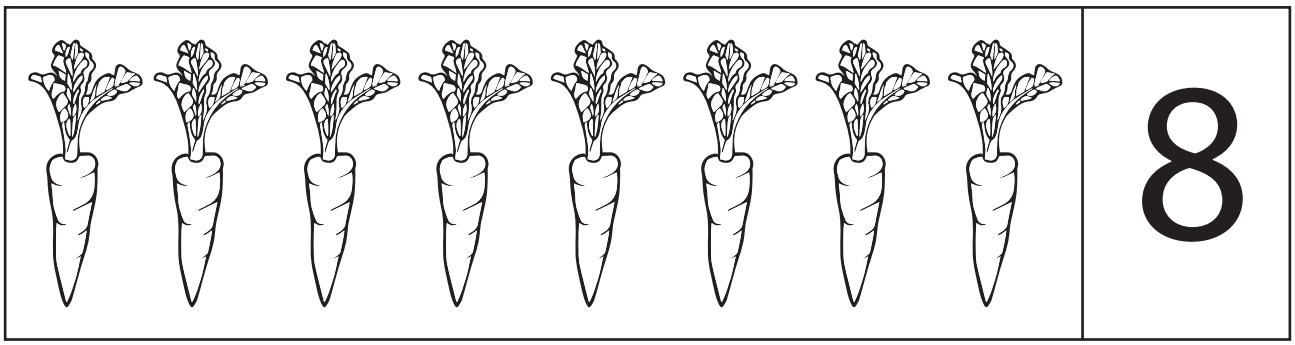

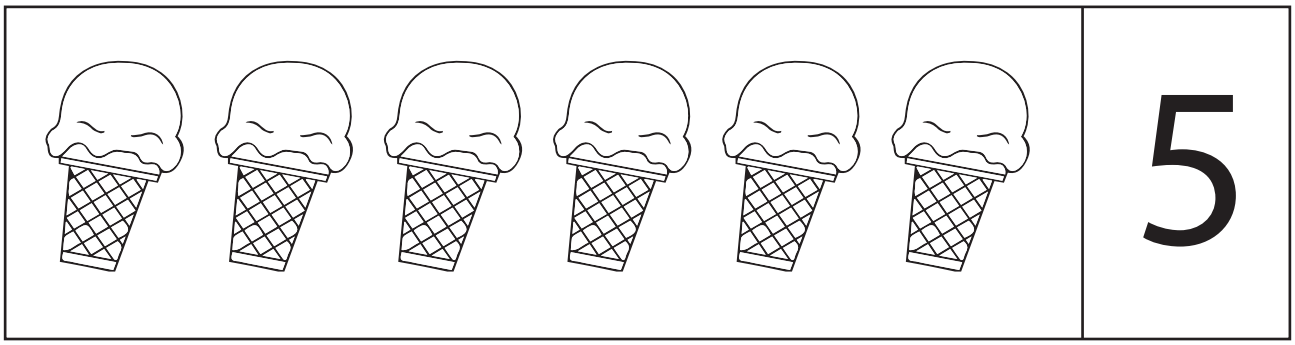

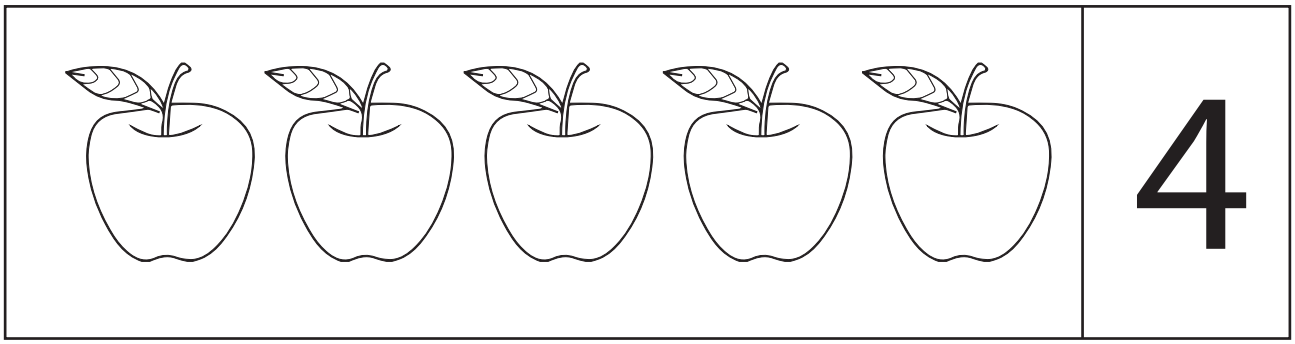

في كل مجموعة عليك تلوين عددٍ ملائمٍ من العناصر للعدد الظاهر في المجموعة.

حقوق الطبع محفوظة لمعهد الأكاديميون العرب