ما هو الشّكل الشّاذ ؟

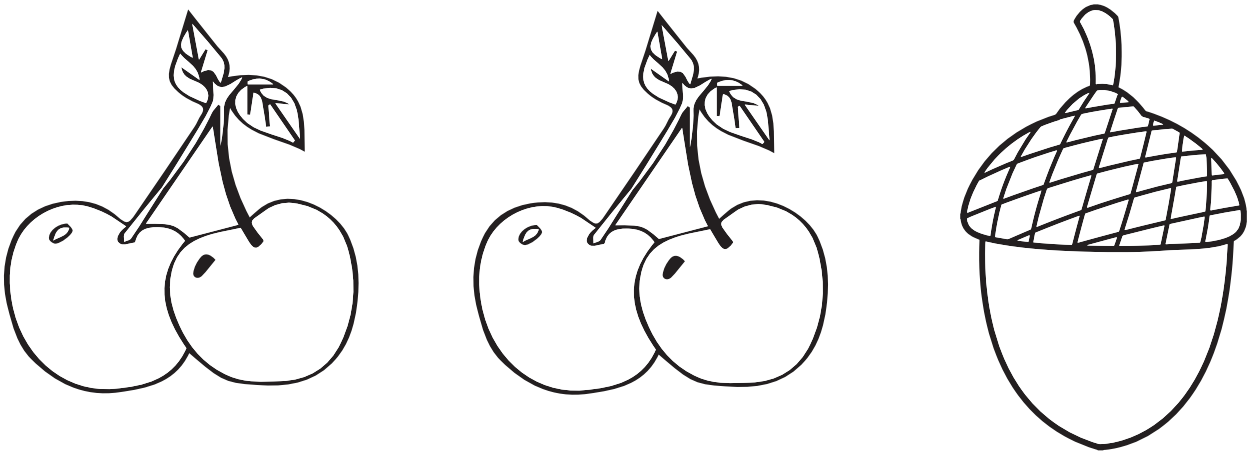

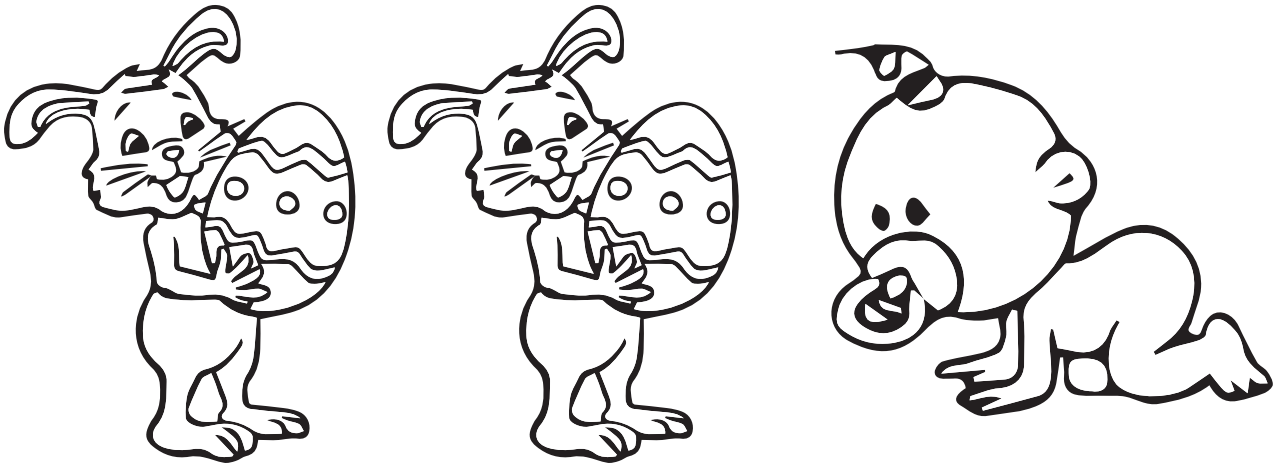

أَحِط بدائرة الشّكل الشّاذ.

لوّن كما تشاء...

حقوق الطبع محفوظة لمعهد الأكاديميون العرب

تفكير حسابي ـ كميات

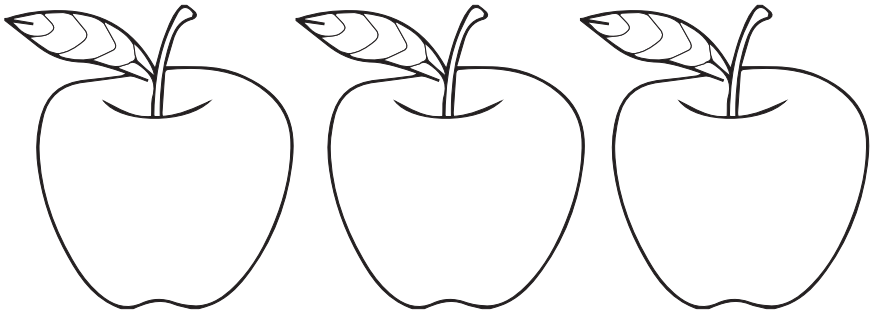

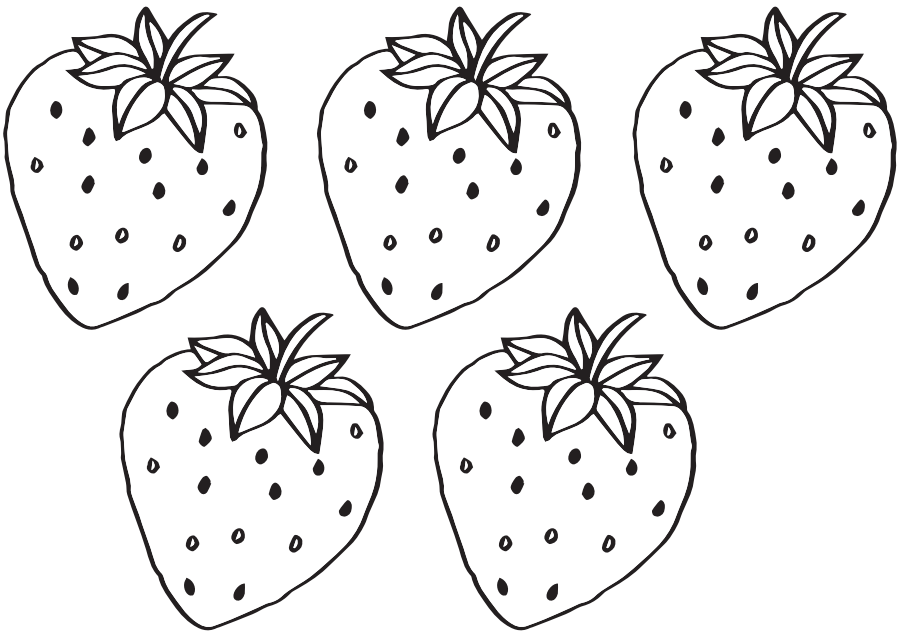

أحِط بدائرة المجموعة الأقل.

لوّن كما تشاء...

حقوق الطبع محفوظة لمعهد الأكاديميون العرب

التعرف على الأعداد

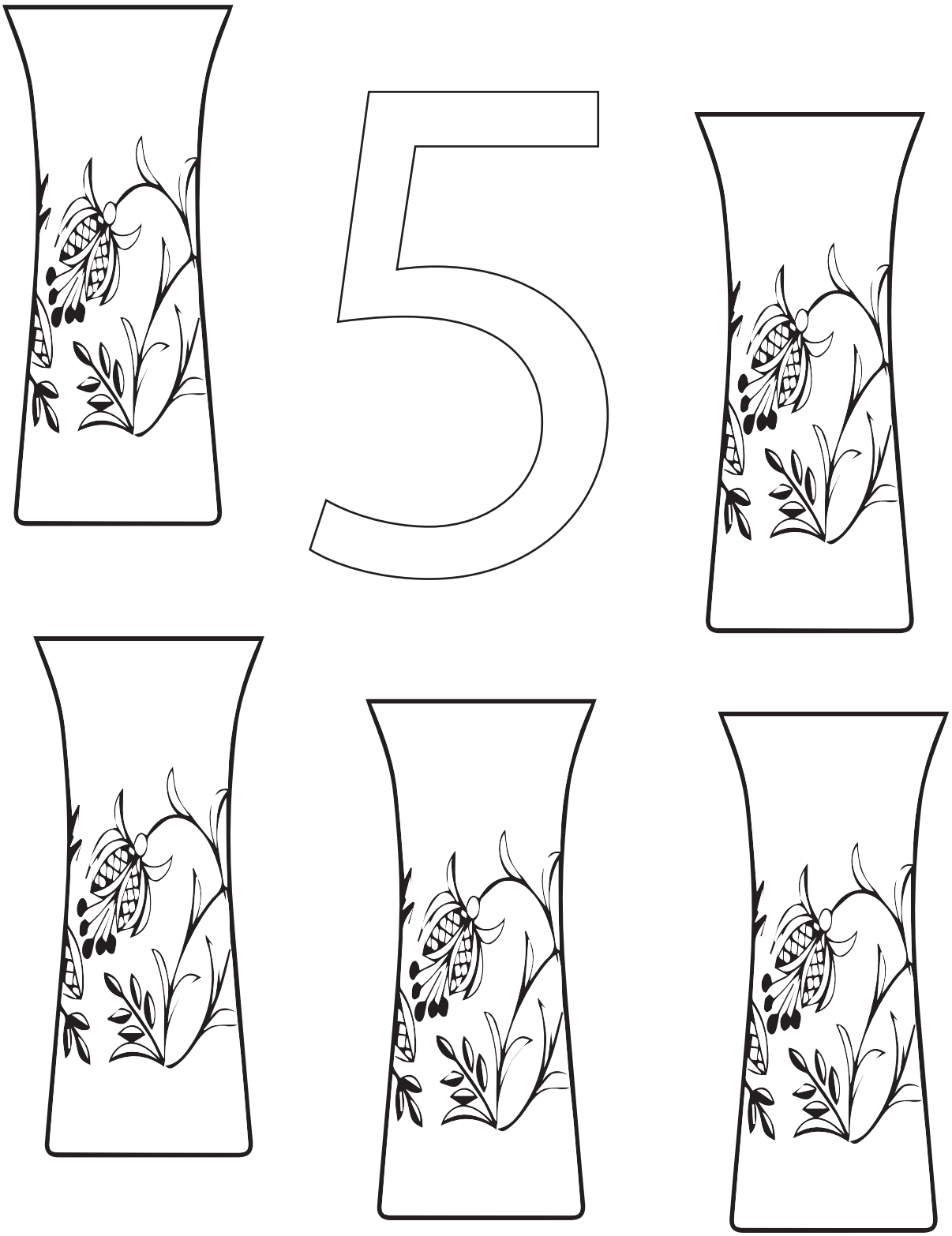

لوّن العدد والأشكال التي تليه.

لوّن كما تشاء...

حقوق الطبع محفوظة لمعهد الأكاديميون العرب

تفكير حسابي - كميات

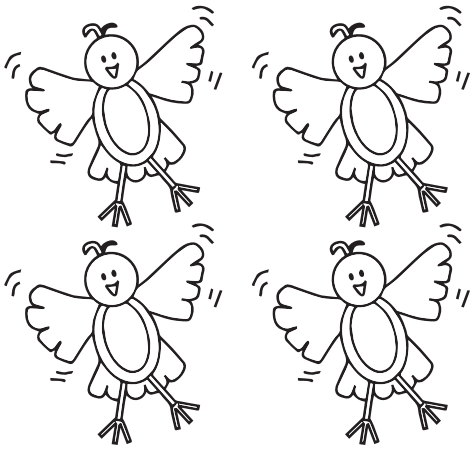

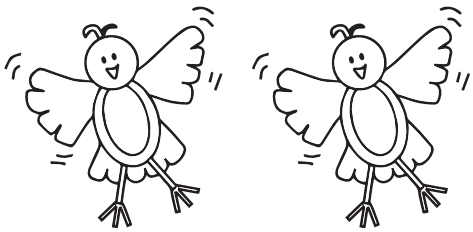

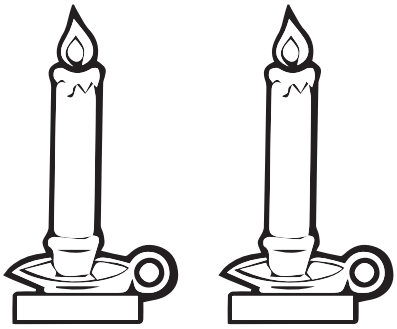

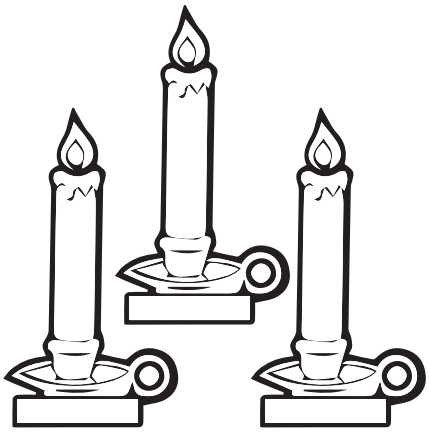

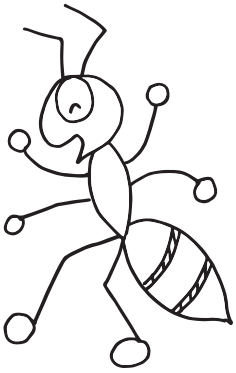

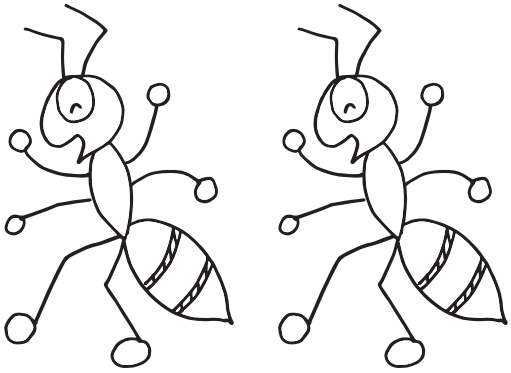

أحِط بدائرة المجموعة الأكثر.

لوّن كما تشاء...

حقوق الطبع محفوظة لمعهد الأكاديميون العرب