

توصيل الأرقام

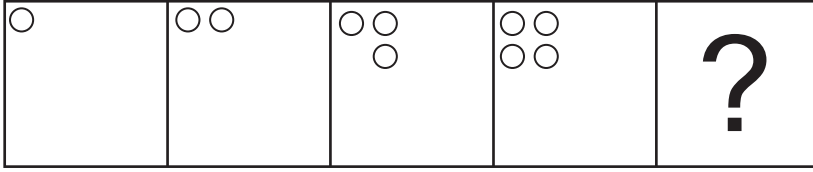
صل الأرقام وتون. 



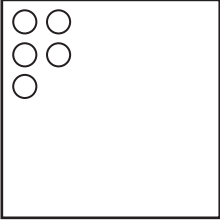
متواليات الأشكال

سؤال رقم 3 

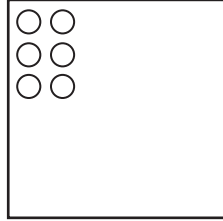
ابدأ من هنا



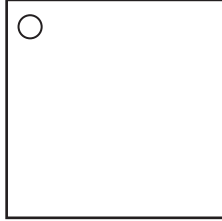
(د)




(ج)



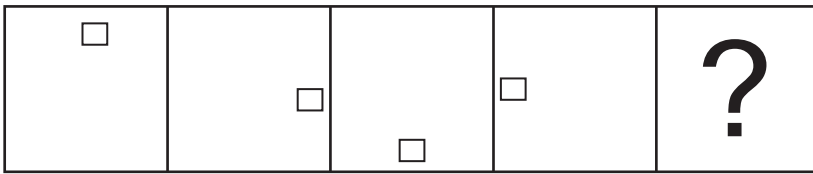
(ب)




(أ)



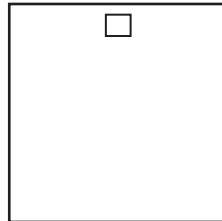
ابدأ من هنا

سؤال رقم 4 

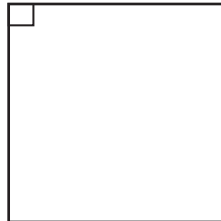
(د)



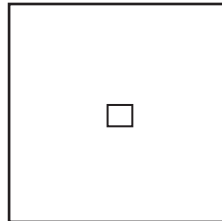
(ج)



(ب)

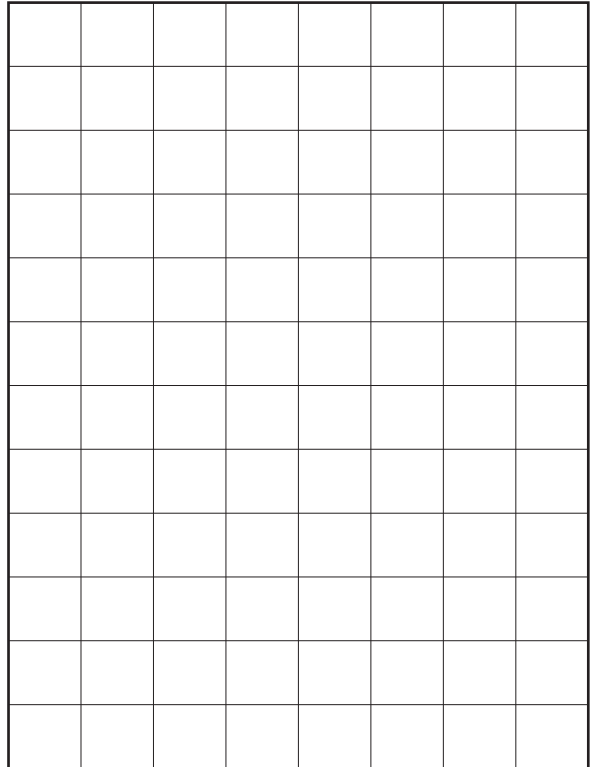
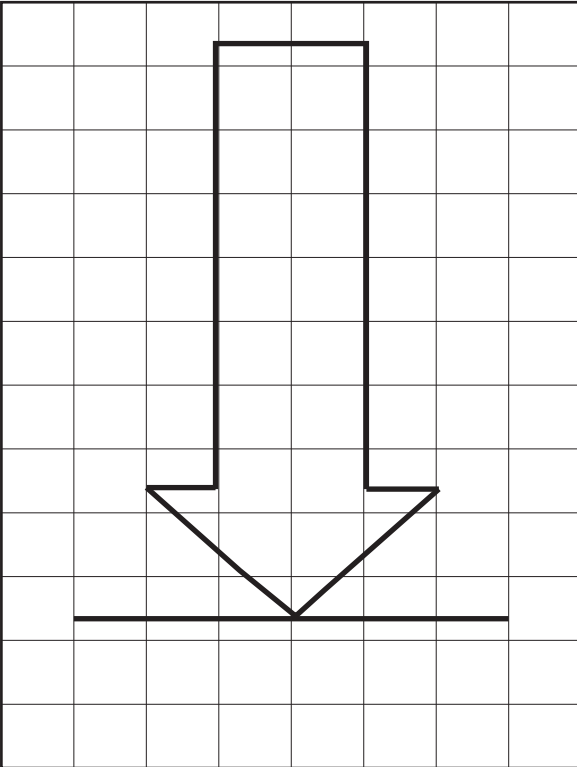
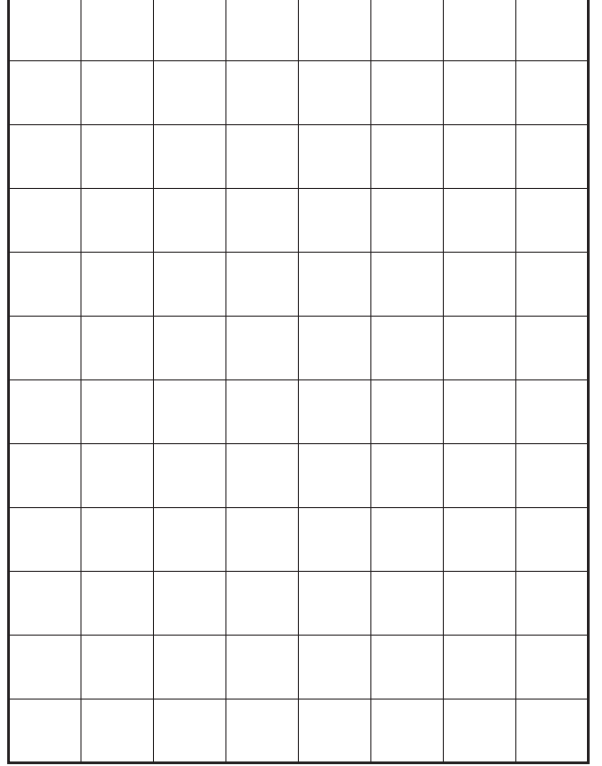



(أ)




مهارات خط يدوية



نسخ الأشكال، انقل الشكل في المكان المناسب (جهة اليمين).



متاهة الحرف (ذ)



أعط بدائرة الشكل الذي يبدأ بالحرف ذ. 



قوة الملاحظة - أكمل الناقص

معطى الرسم كما في المربع التالي (المربع المشدّد)، أكمل الناقص في المربعات التسعة التالية وفق الشكل الأصلي.

