# ملاءمةُ الأعداد

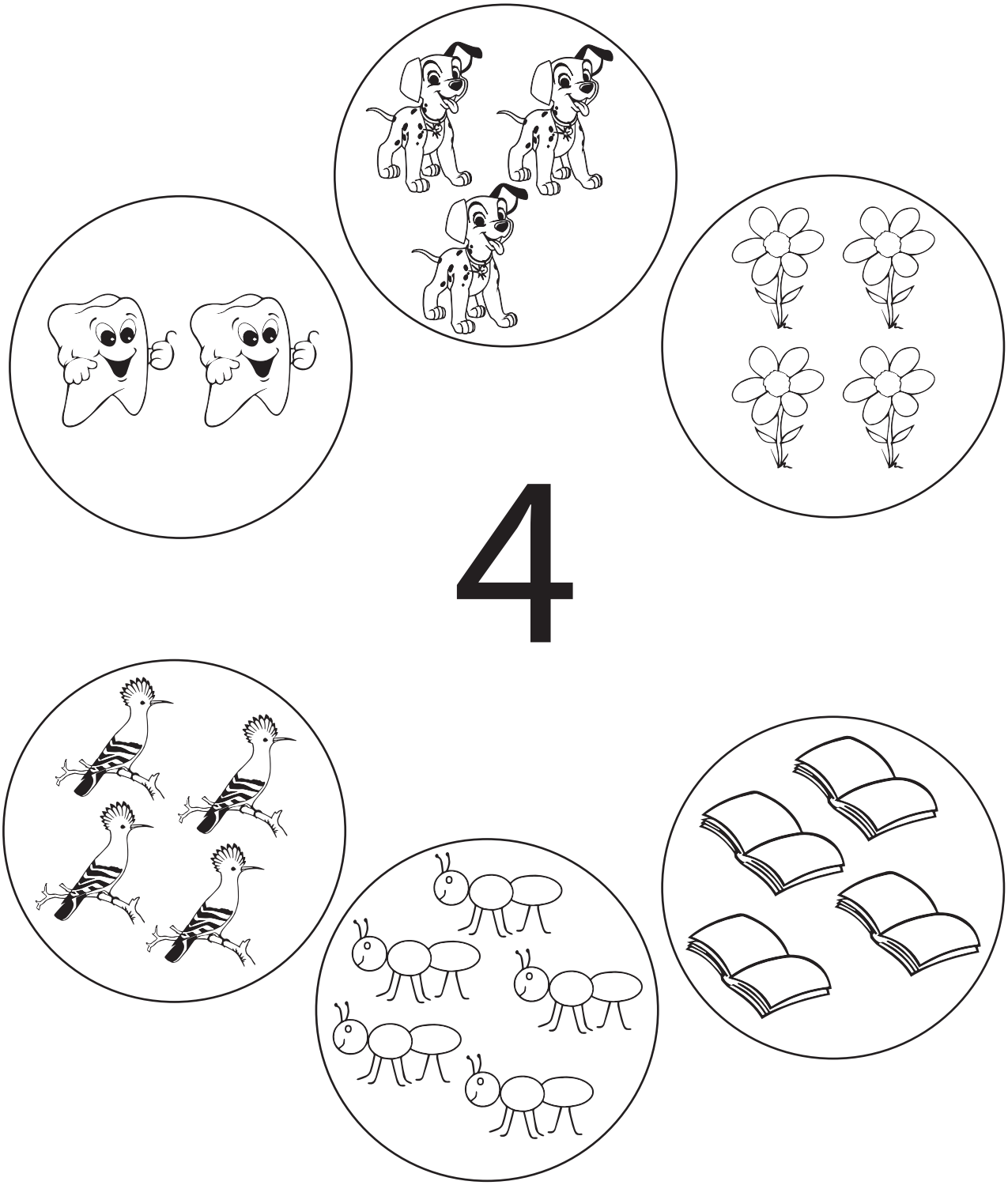

مُدَّ خطاً من العدد لكل دائرةٍ تحوي العدد المطلوب.

لوّن كما تشاء...


حقوق الطبع محفوظة لمعهد الأكاديميون العرب

# كتابةُ الأحرف

شدّد الخطوط المتقطعة واكتب الحرف بخطٍّ متواصل.

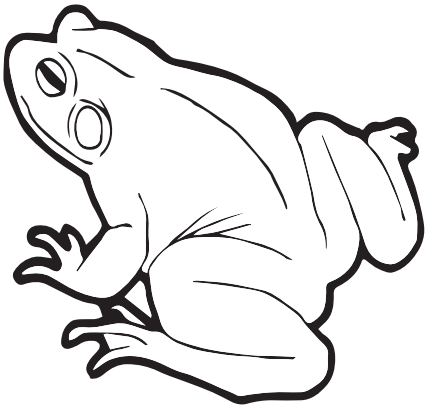

ضفدع

ض ض ض ض

_____ _____

ط ط

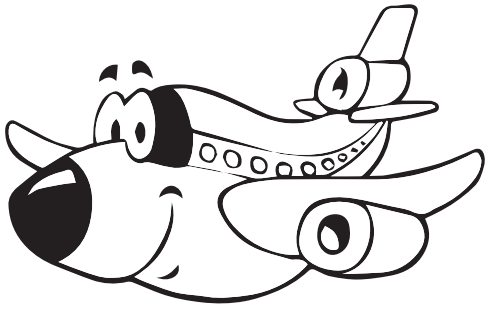

طائرة

ط ط ط

_____ _____

لوّن كما تشاء...


حقوق الطبع محفوظة لمعهد الأكاديميون العرب

# كتابةُ الأحرف

شدّد الخطوط المتقطعة واكتب الحرف بخطٍّ متواصل.

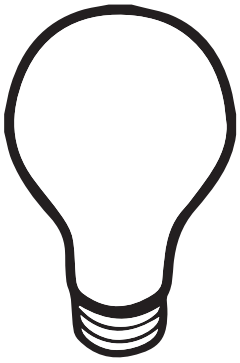

لمبة

ل

ل ل ل

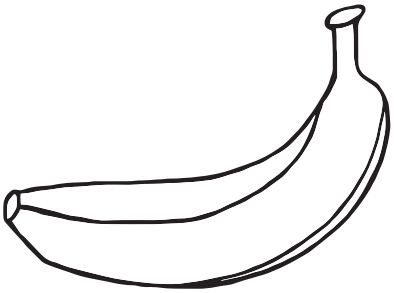

موز

م

م م م

لوّن كما تشاء...


حقوق الطبع محفوظة لمعهد الأكاديميون العرب

# ملاءمةُ الأعداد

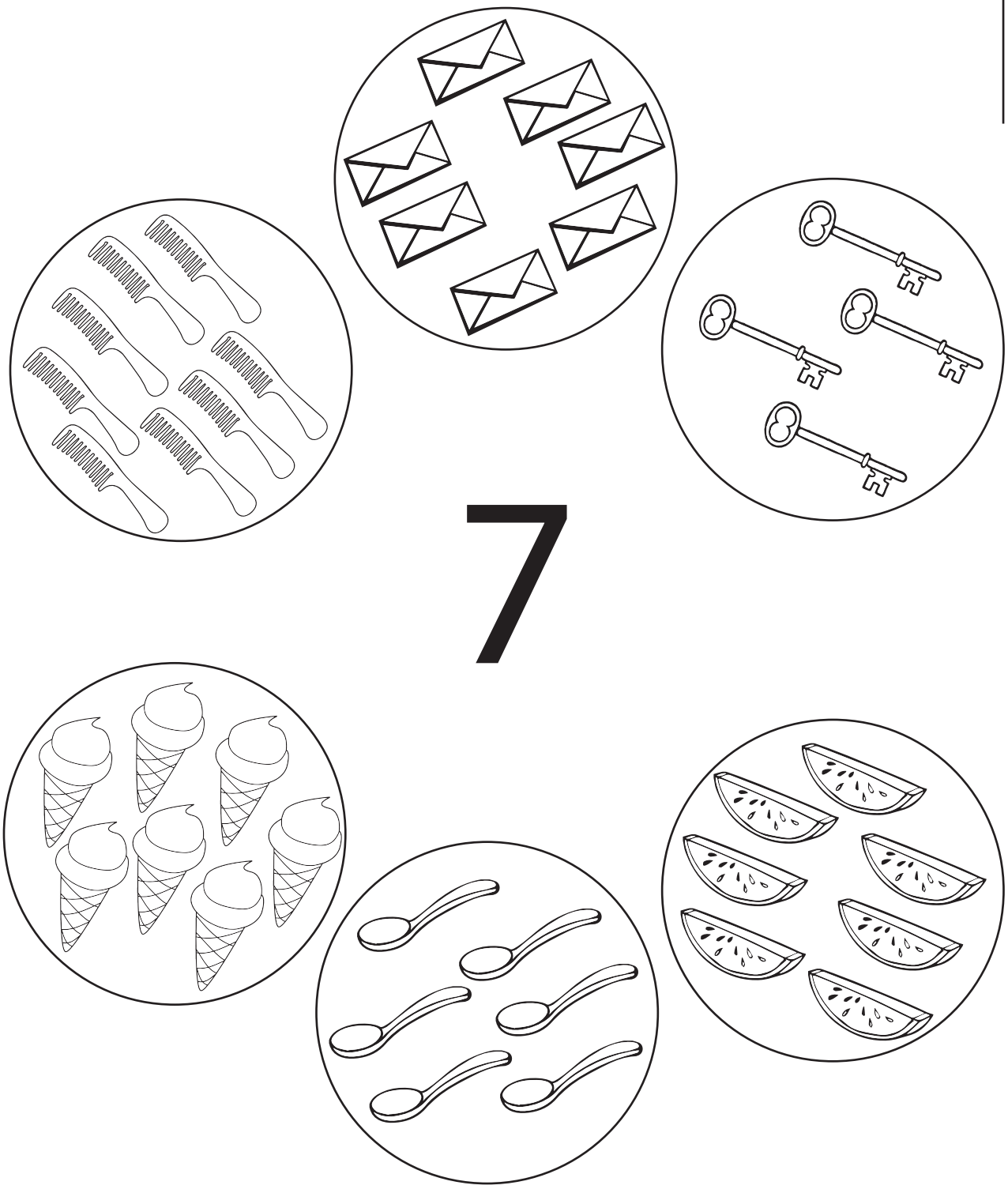

مُدَّ خطاً من العدد لكل دائرة تحوي العدد المطلوب.

لوّن كما تشاء...


حقوق الطبع محفوظة لمعهد الأكاديميون العرب

# ملاءمةُ كميّات

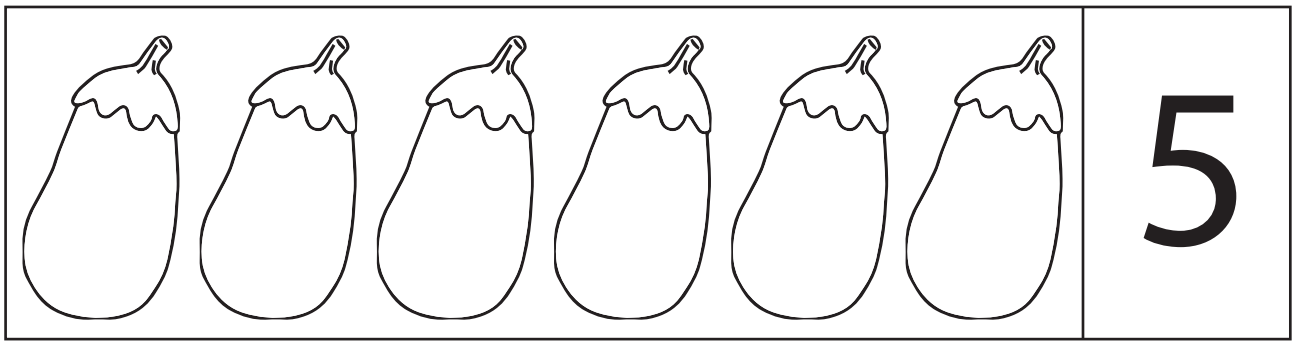

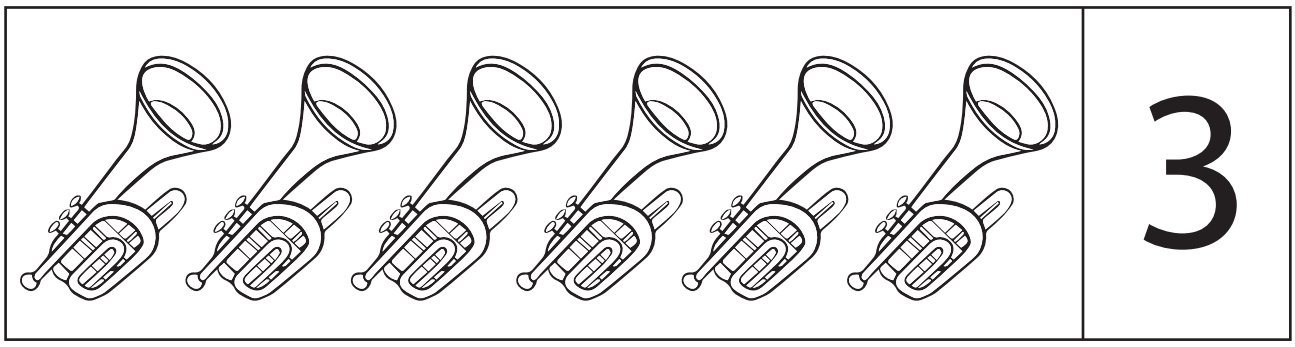

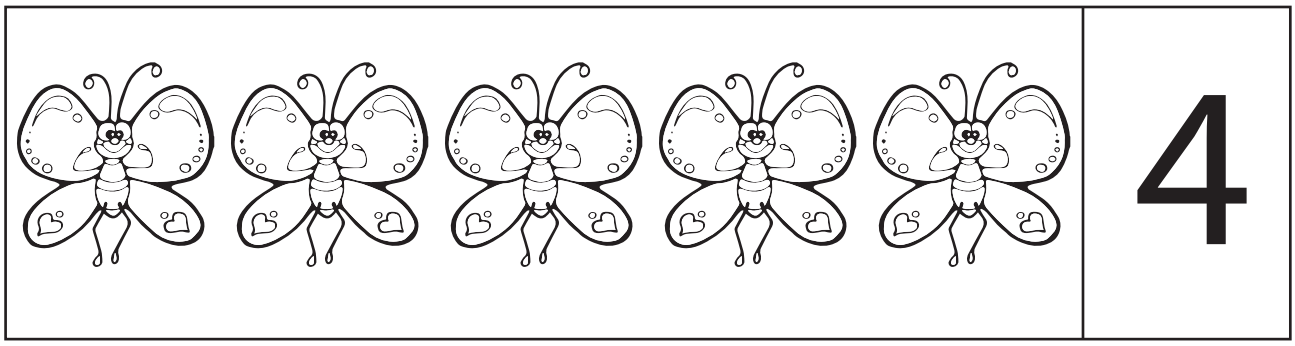

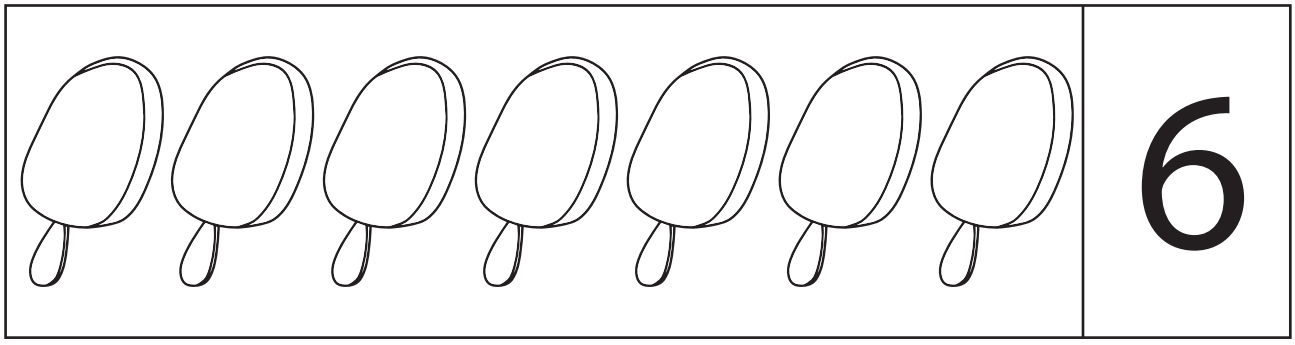

في كل مجموعة عليك تلوين عددٍ ملائمٍ من العناصر للعدد الظاهر في المجموعه.

لوّن كما تشاء...


حقوق الطبع محفوظة لمعهد الأكاديميون العرب

# التواجد في المجال ـ النسب في المكان

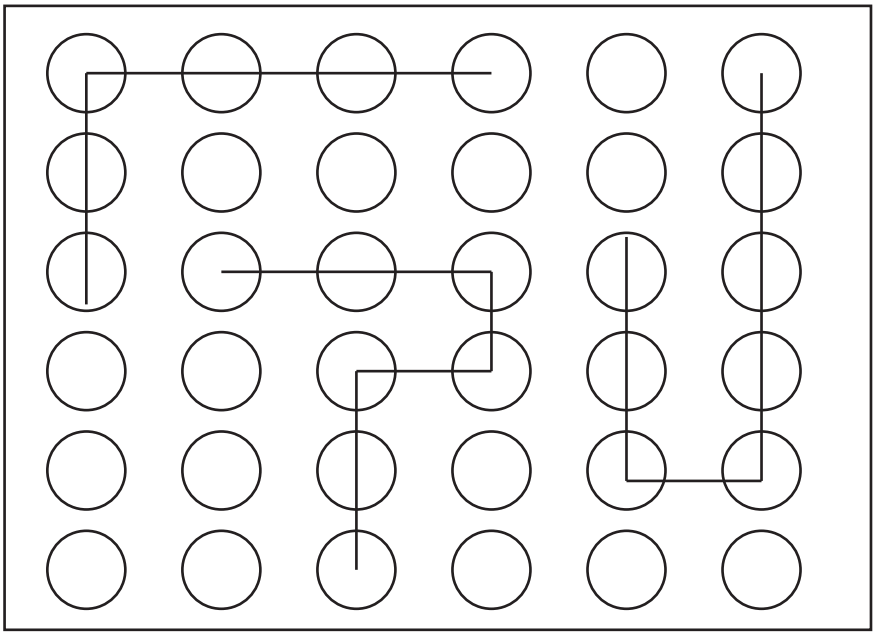

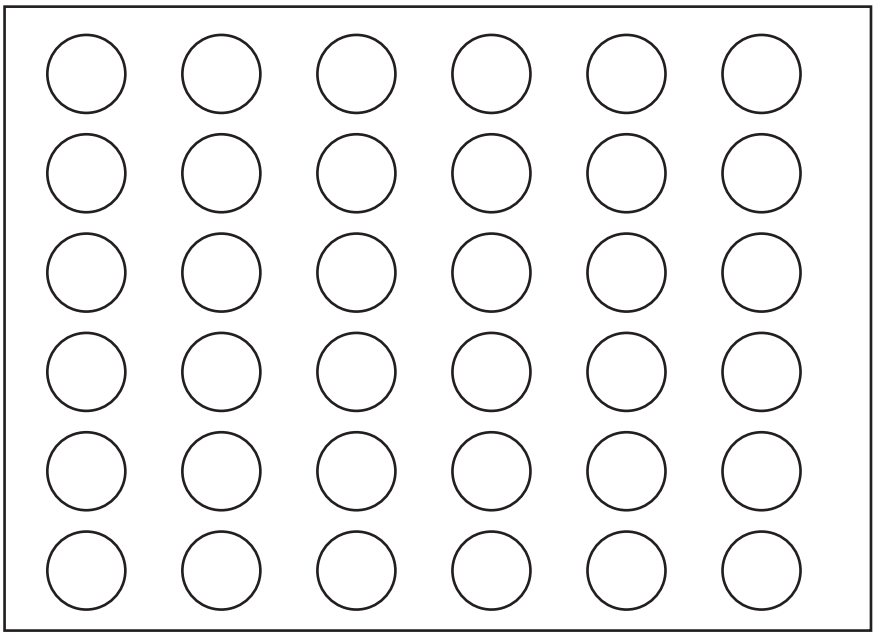

صِلْ خطاً بين الدوائر في المربع الأسفل تماماً كما في المربع الأعلى.

لوّن كما تشاء...


حقوق الطبع محفوظة لمعهد الأكاديميون العرب